Karin Guttman

MATEMATIK

häfte 1

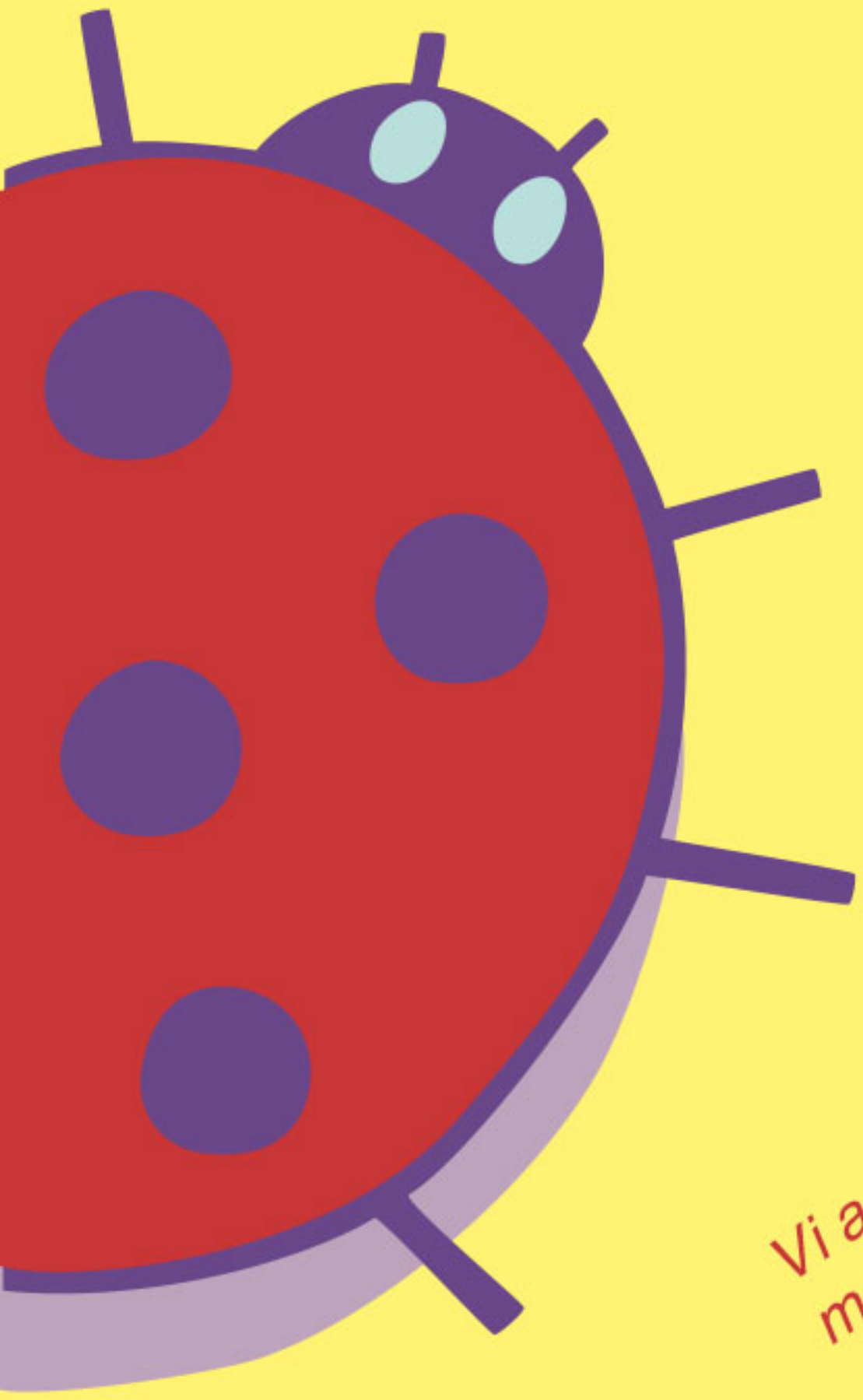

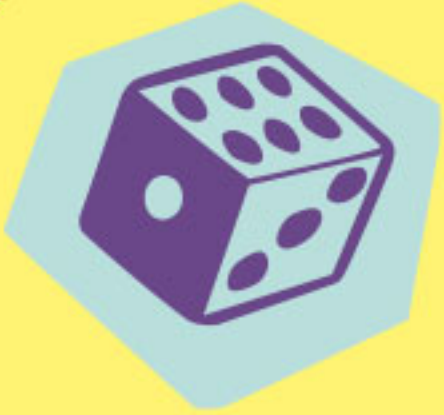

Vi arbetar med tal
mellan 0 och 6

1

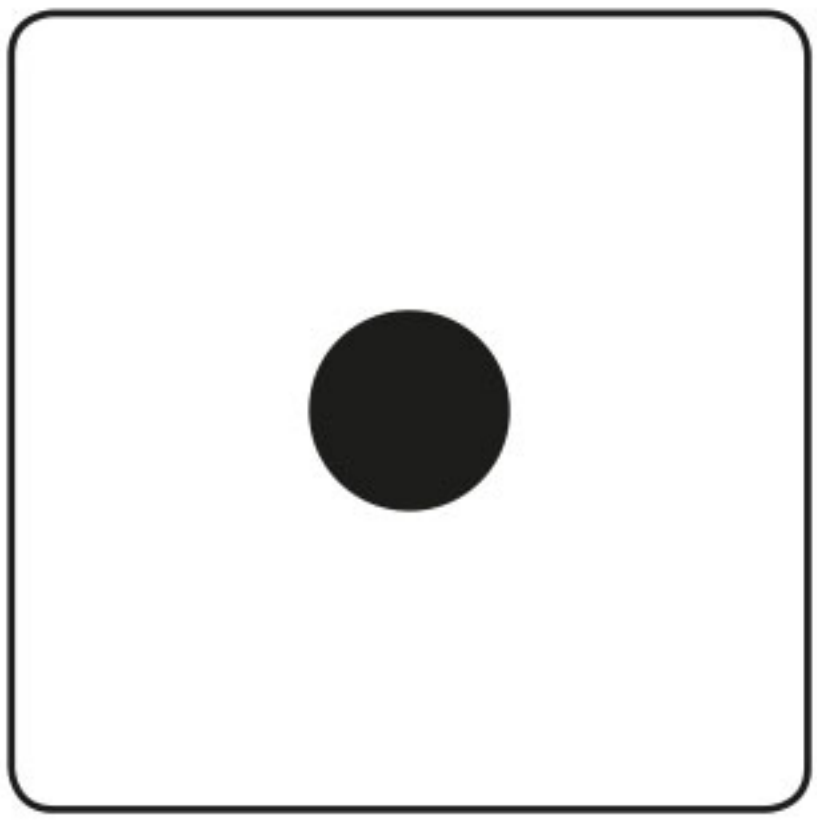

Känn igen talet 1. Dra ett streck från tämningen till bilden med 1 kanin.

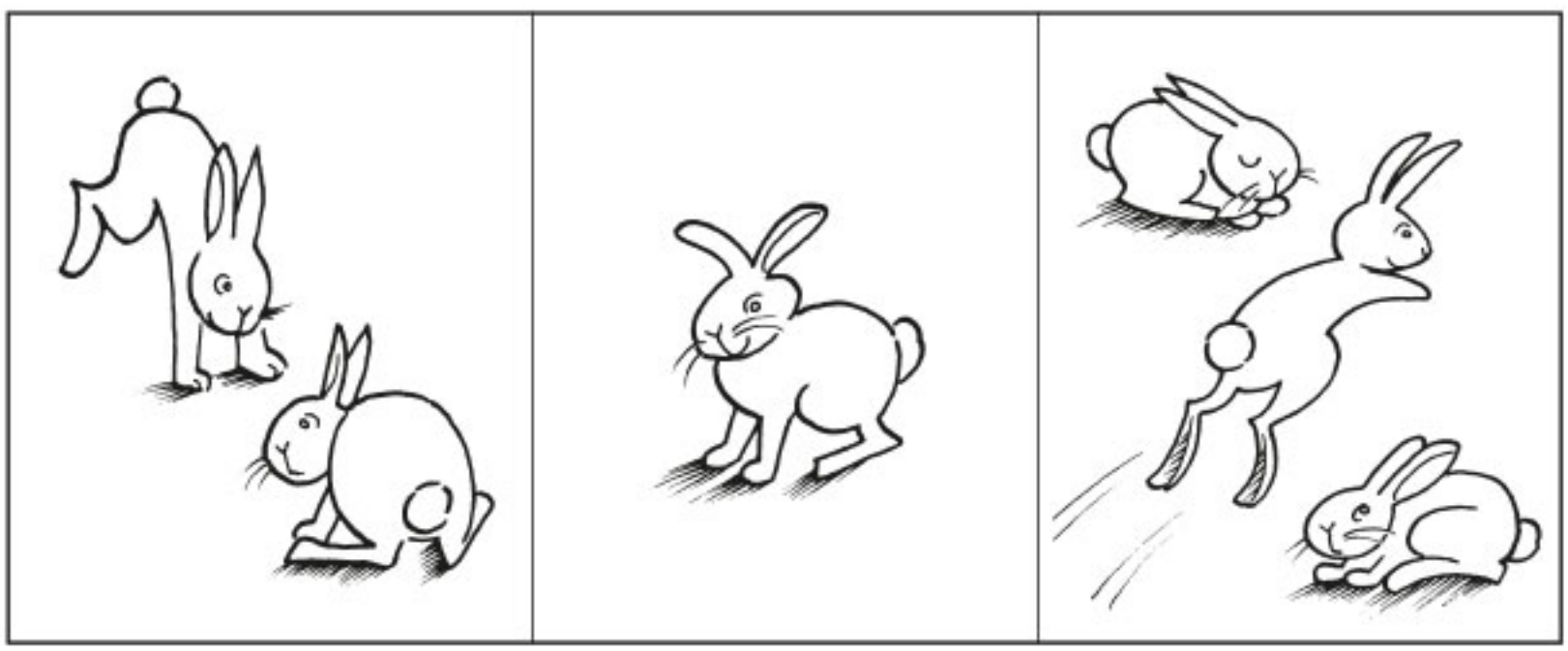

3

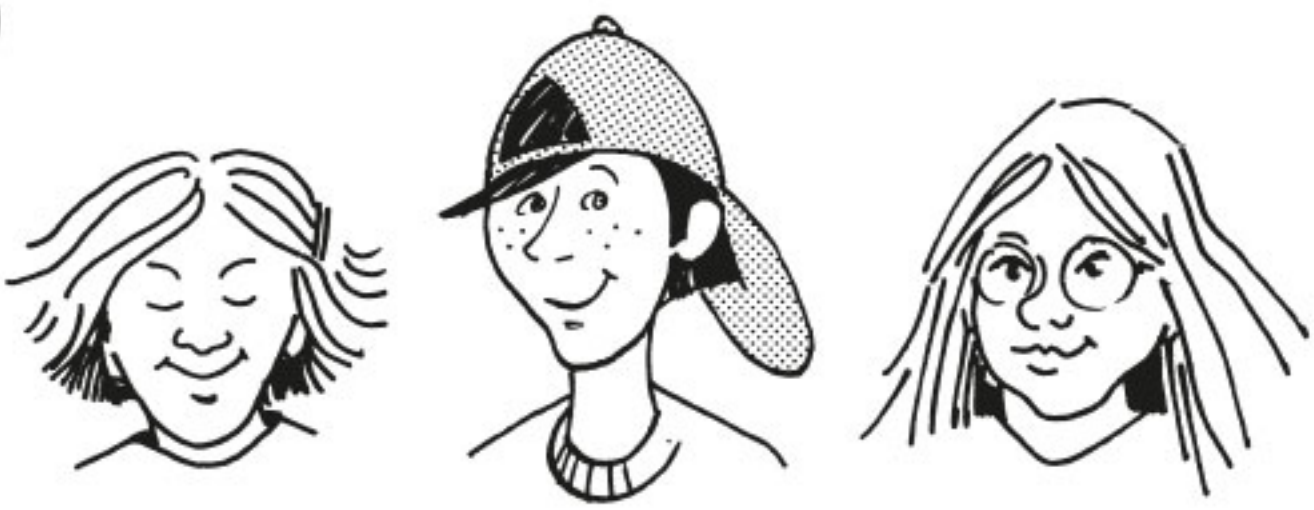

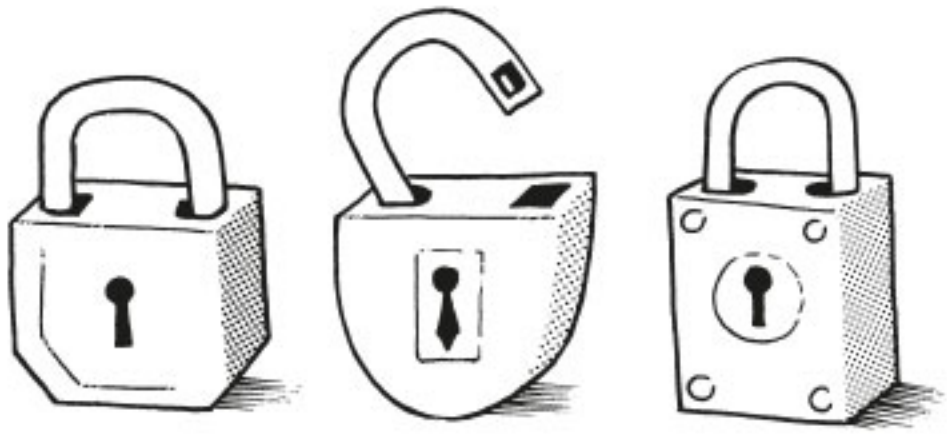

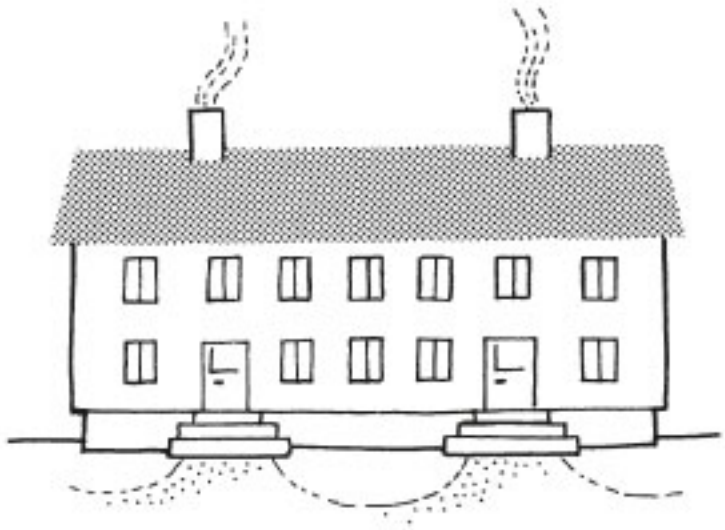

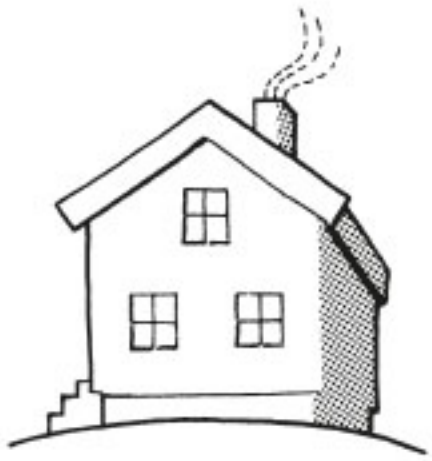

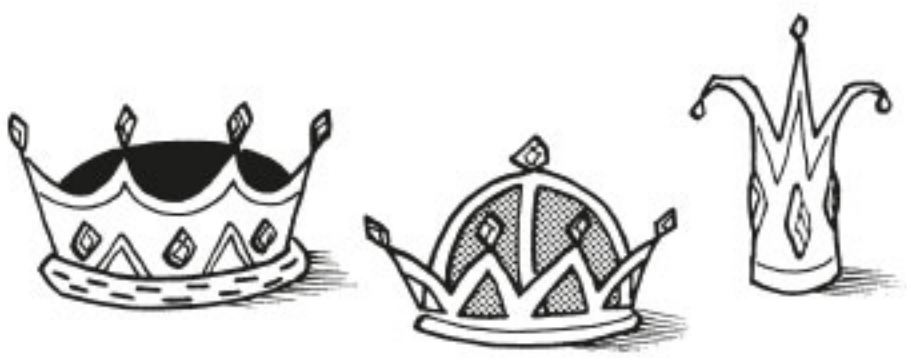

Rita lika många streck som det finns saker på varje rad. Den som kan skriver siffror. Var är det inte 3?
Leta efter 3 saker på husen. För den som kan: 1 pojke och 2 flickor är 3, ett öppet och 2 stängda lås är 3 osv. Ordningstal

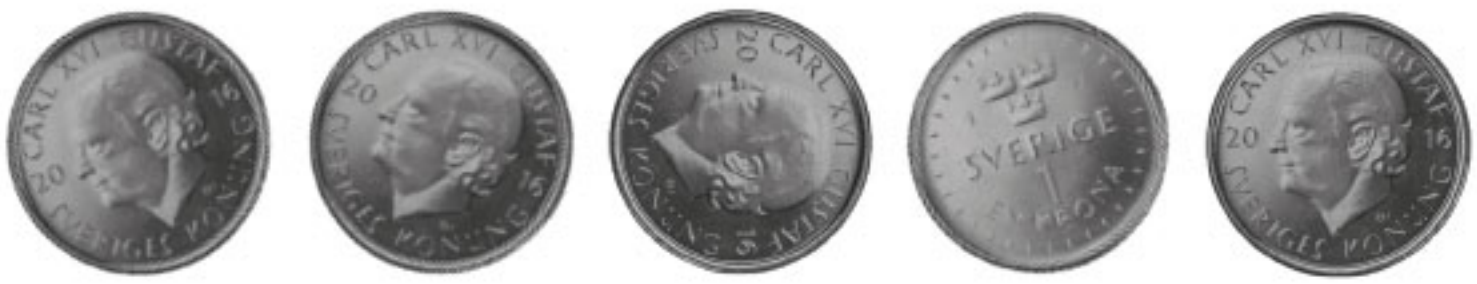

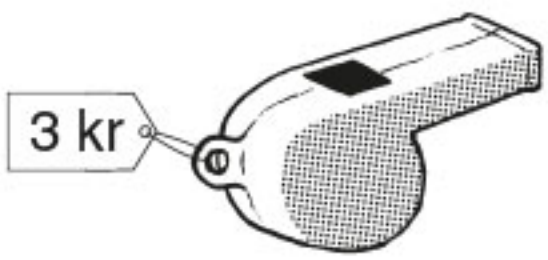

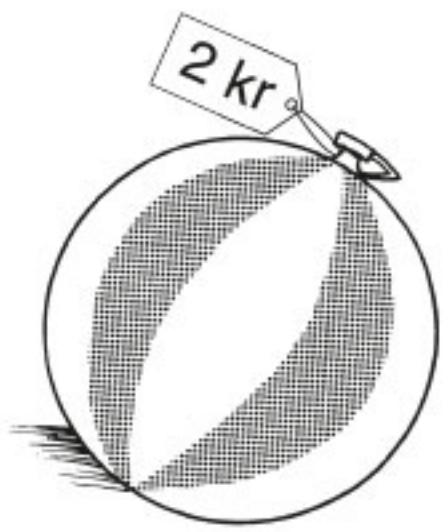

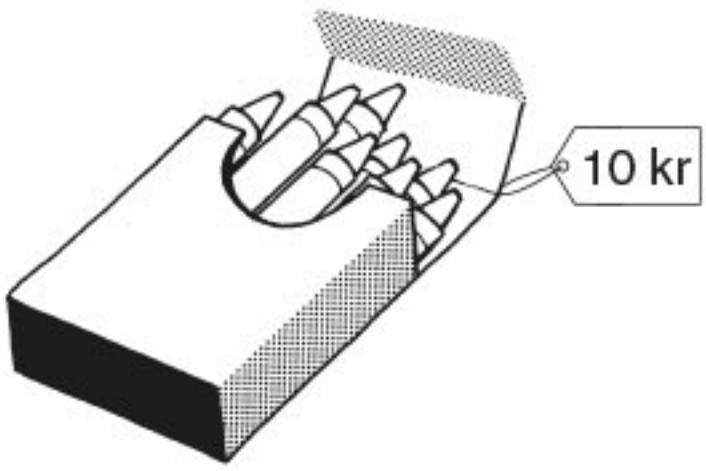

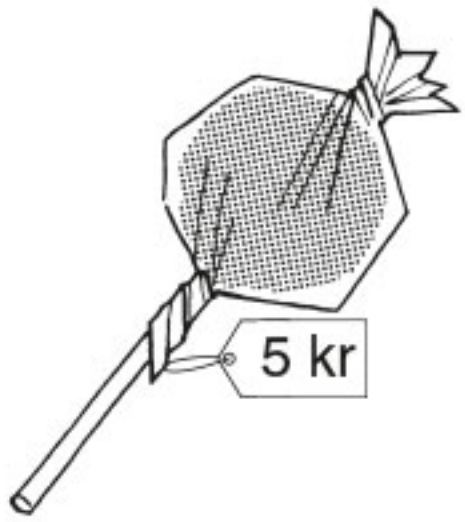

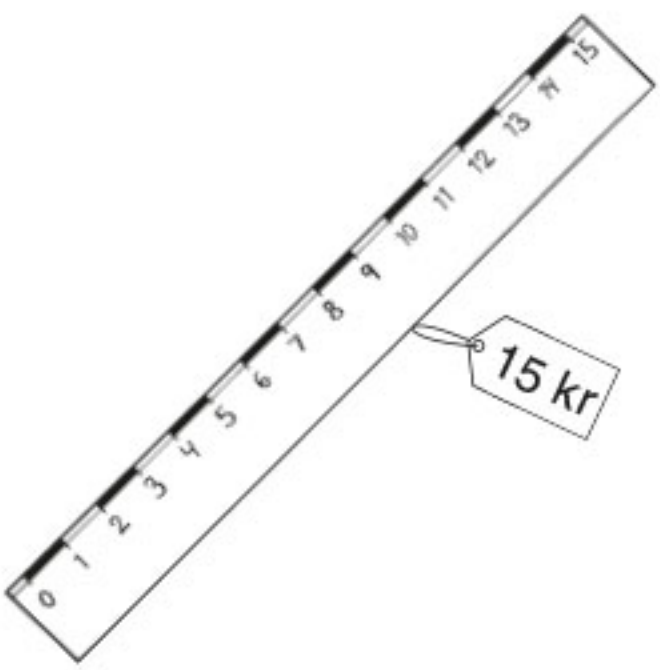

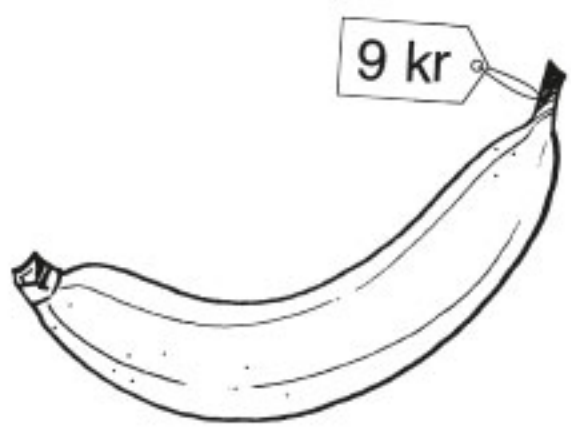

Köp för högst 5 kronor. Vad kan du köpa?

Vad visar tärningen? Sätt ut rätt siffror.

1	2	3	4	5	6
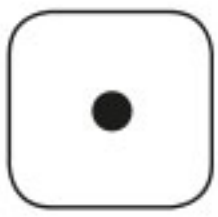					
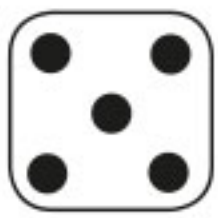					
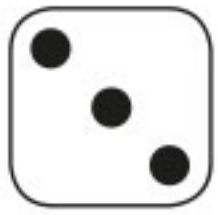					
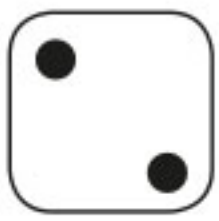					
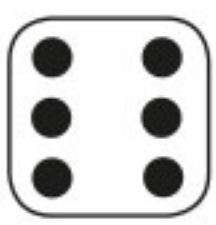					
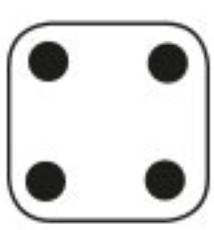					

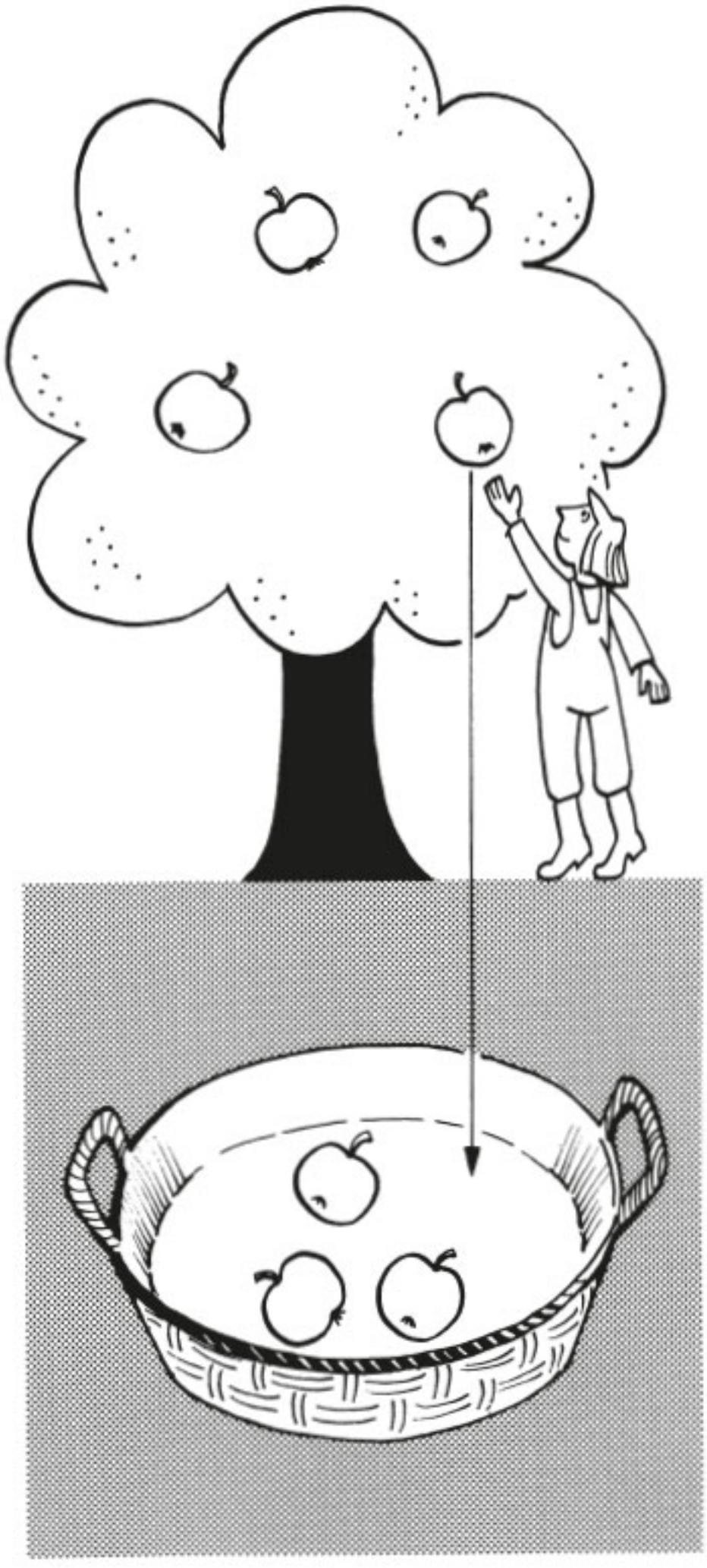

1 + 1 =

1 + 2 =

1 + 3 =

1 + 4 =

4 - 1 = _____

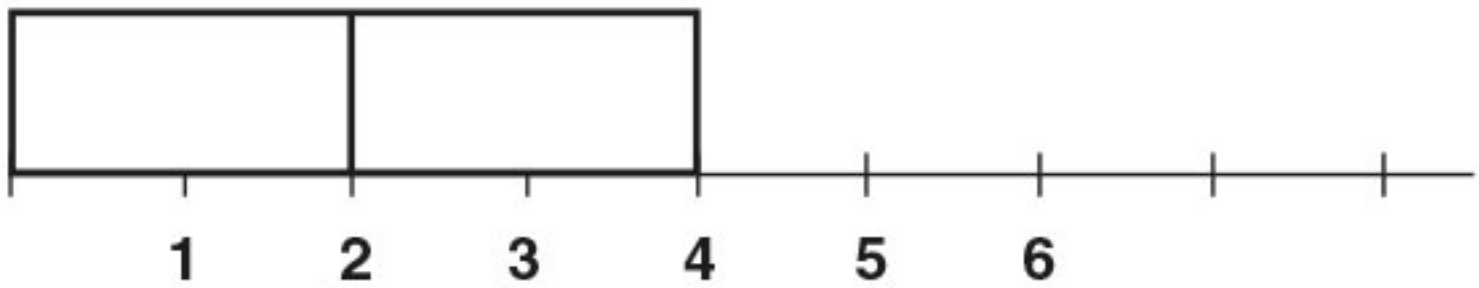

_____ - 1 = 3

4 - _____ = 3

1 + 3 = _____

3 + 1 = _____

4 - 2 = _____

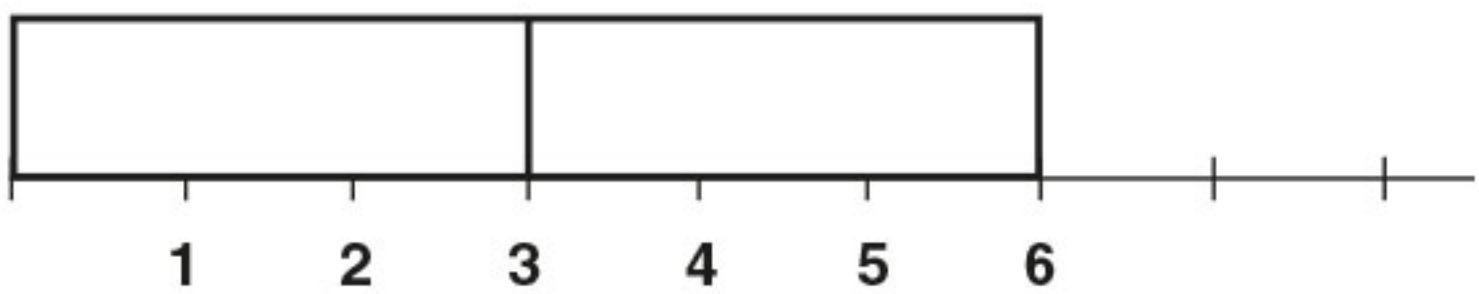

6 - 3 = _____

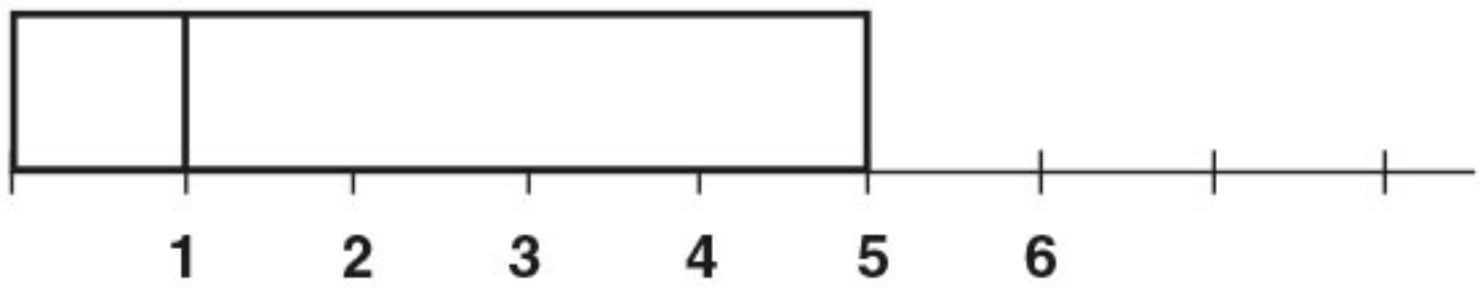

5 - 4 = _____

Lägg och skriv.