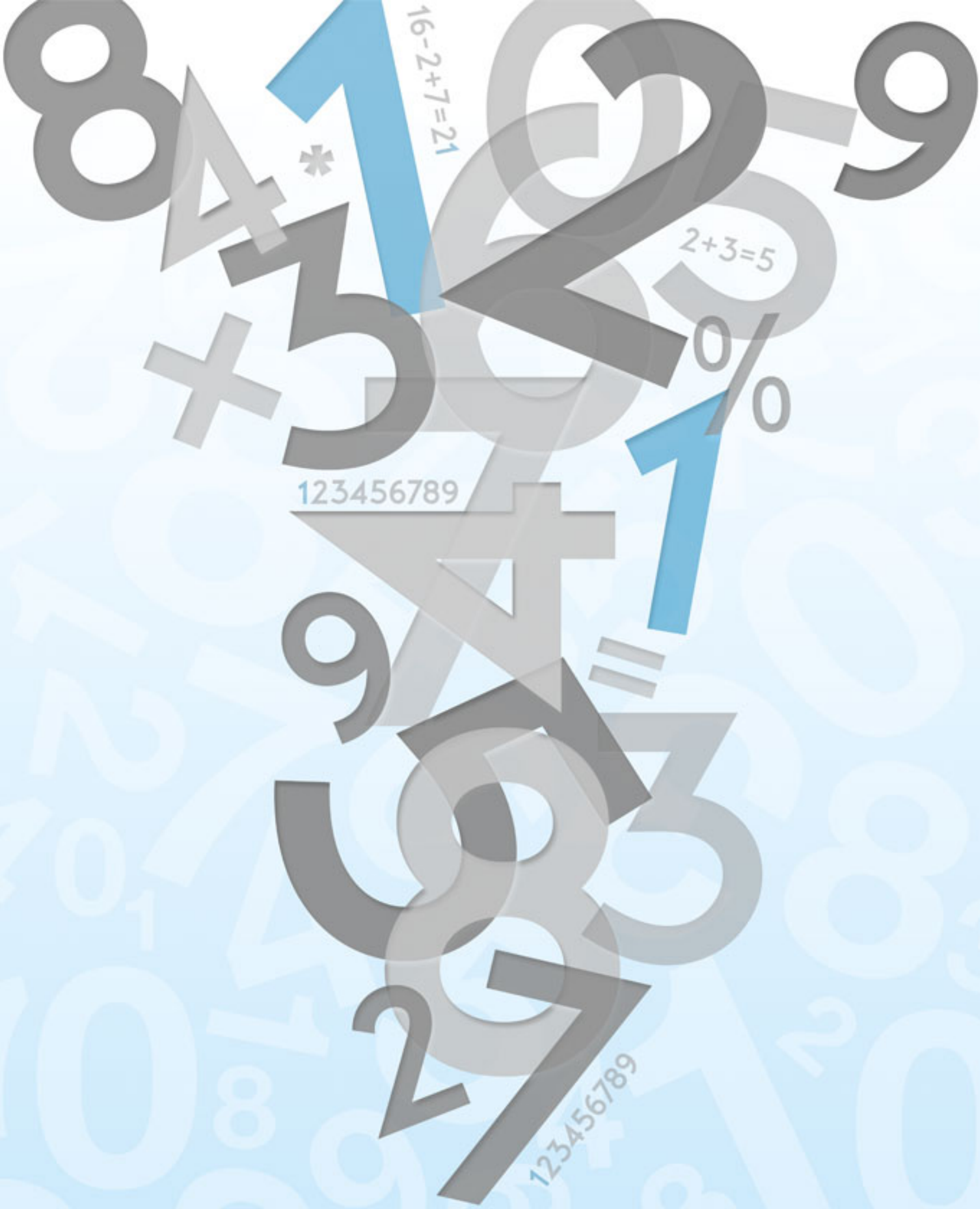

ROLIG RÄKNING 1

LENA HEDLUND

Dra streck från 1–10.

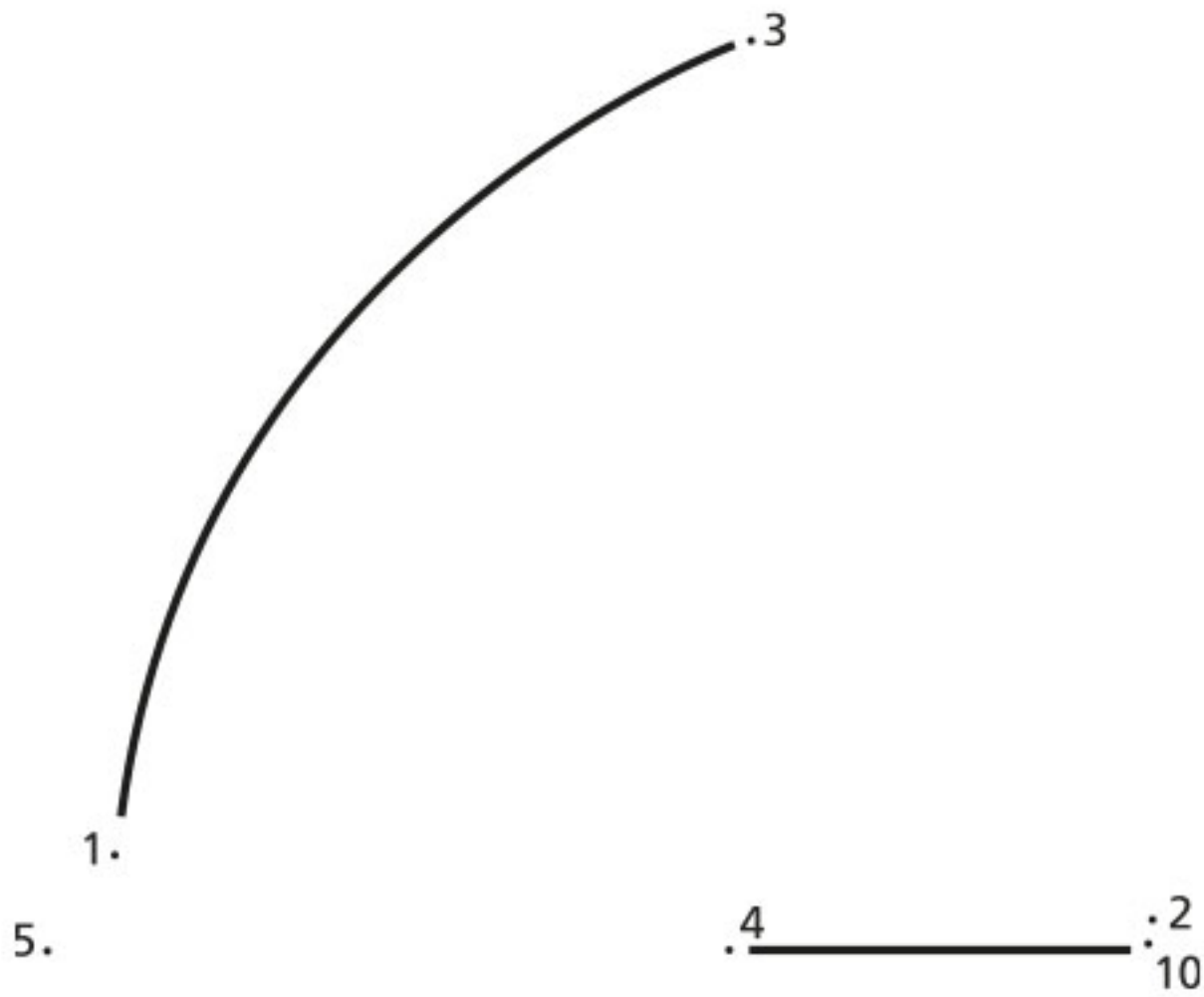

Fyll i de tomma rutorna.

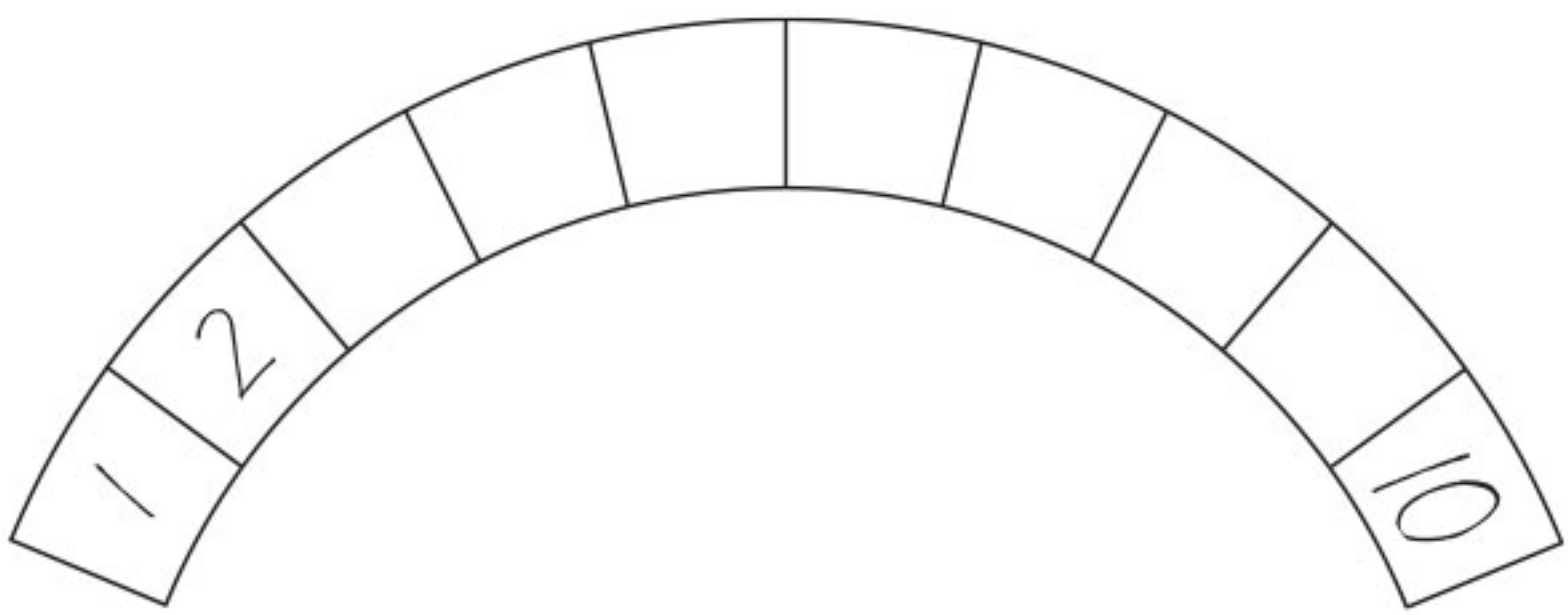

Skriv hur många mynt som finns på varje rad.

	Tior	En-kronor
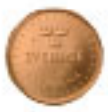		
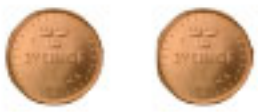		
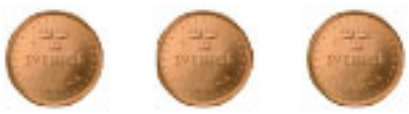		
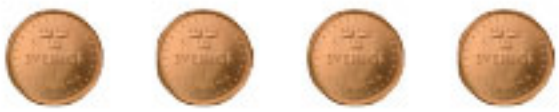		
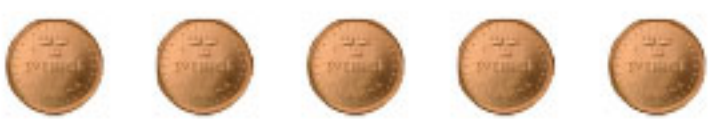		
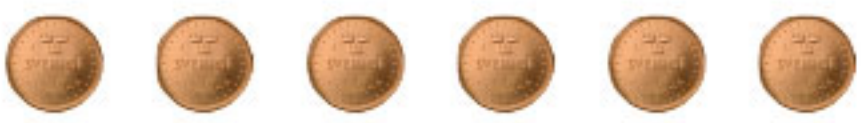		
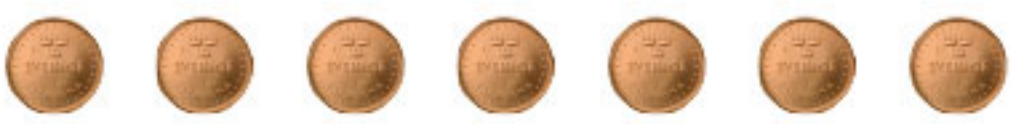		
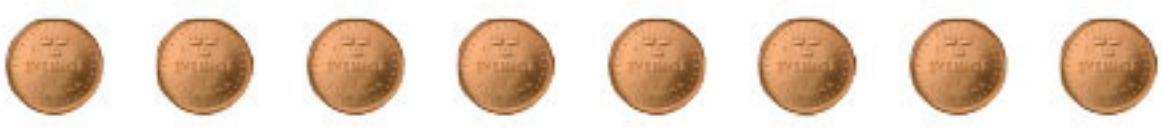		
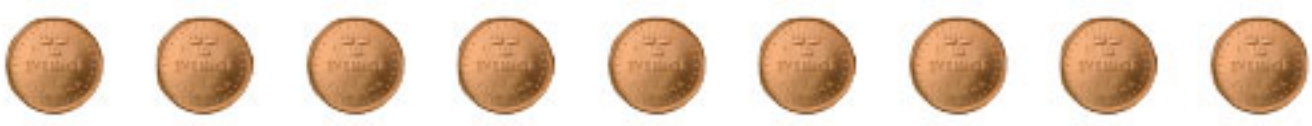		
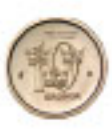		

Addition

		7					3					3
	+	3				+	1				+	2
	1	0										
		3					6					4
	+	0				+	3				+	3
		6					5					4
	+	4				+	3				+	0
		5					4					8
	+	5				+	2				+	2

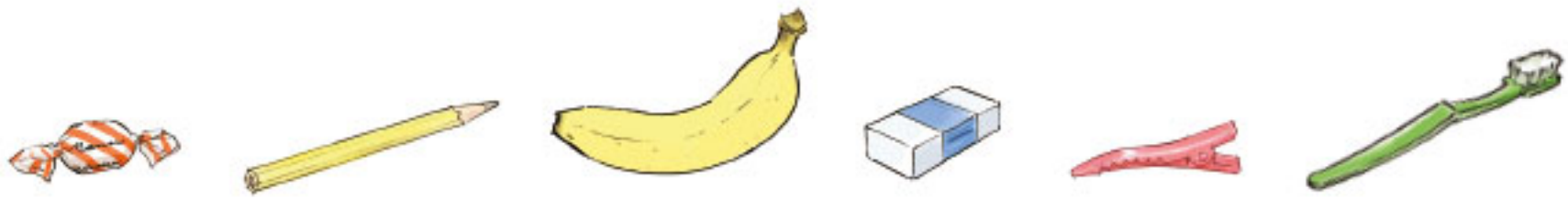

Så här mycket kostar de olika sakerna.

2 kr 3 kr 5 kr 6 kr 7 kr 8 kr

Vad ska du betala när du köper dessa saker?

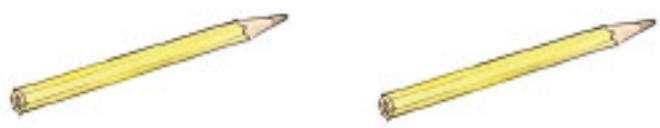

_____ kr + _____ kr = _____ kr

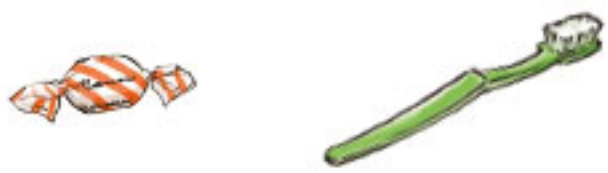

_____ kr + _____ kr = _____ kr

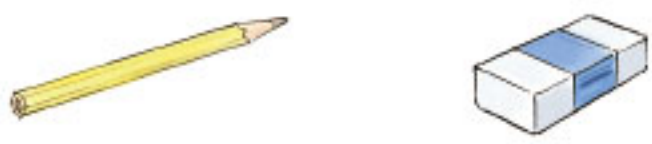

_____ kr + _____ kr = _____ kr

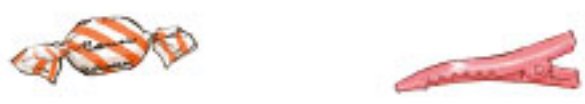

_____ kr + _____ kr = _____ kr

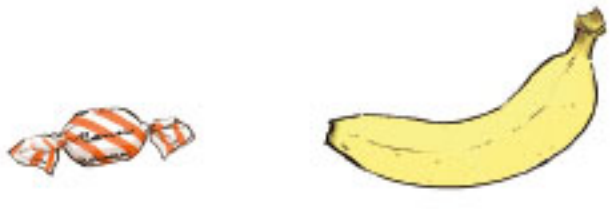

_____ kr + _____ kr = _____ kr

Addition och subtraktion

5 + 1 = _____

6 – 4 = _____

7 – 4 = _____

2 + 2 = _____

8 – 4 = _____

9 – 8 = _____

9 + 1 = _____

8 – 6 = _____

9 – 9 = _____

9 – 2 = _____

5 – 5 = _____

4 + 4 = _____

5 + 3 = _____

4 – 4 = _____

7 + 2 = _____

8 – 7 = _____